Лічимо яскравих рибок!

Обведи правильну кількість рибок у кожній групі

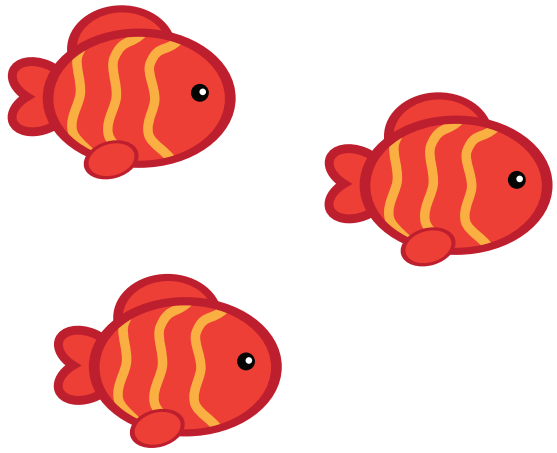

3 1 2 4

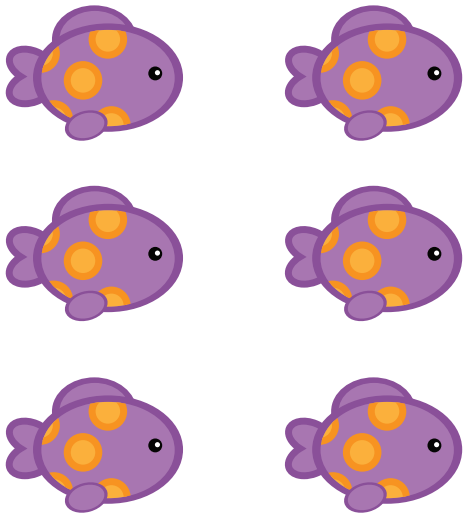

7 5 6 4

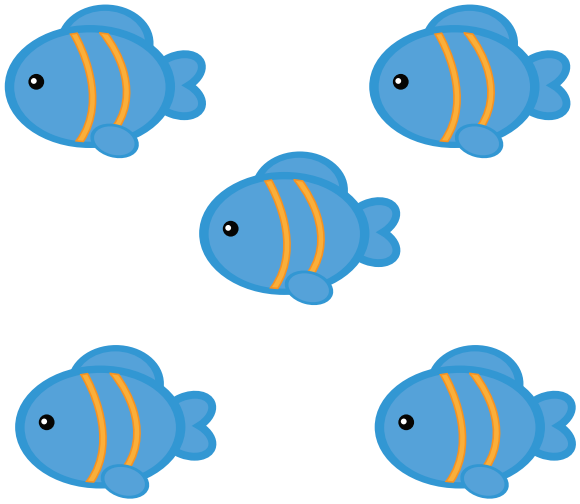

4 6 5 2

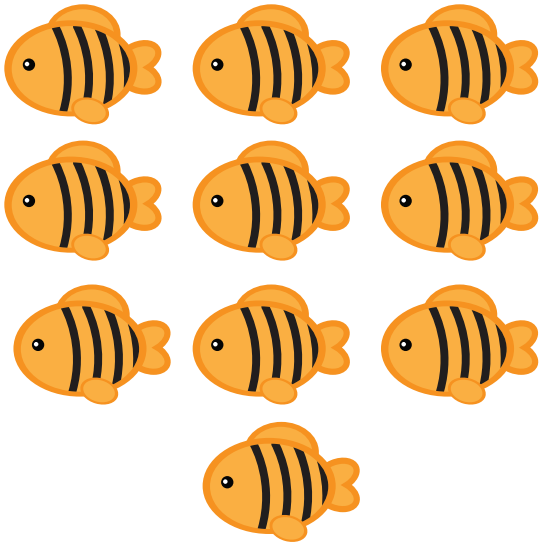

7 6 8 10

© Learning Resources Ltd