LSP 8646-T3

Learning Resources®

BiK 3+

Вивчення цифр

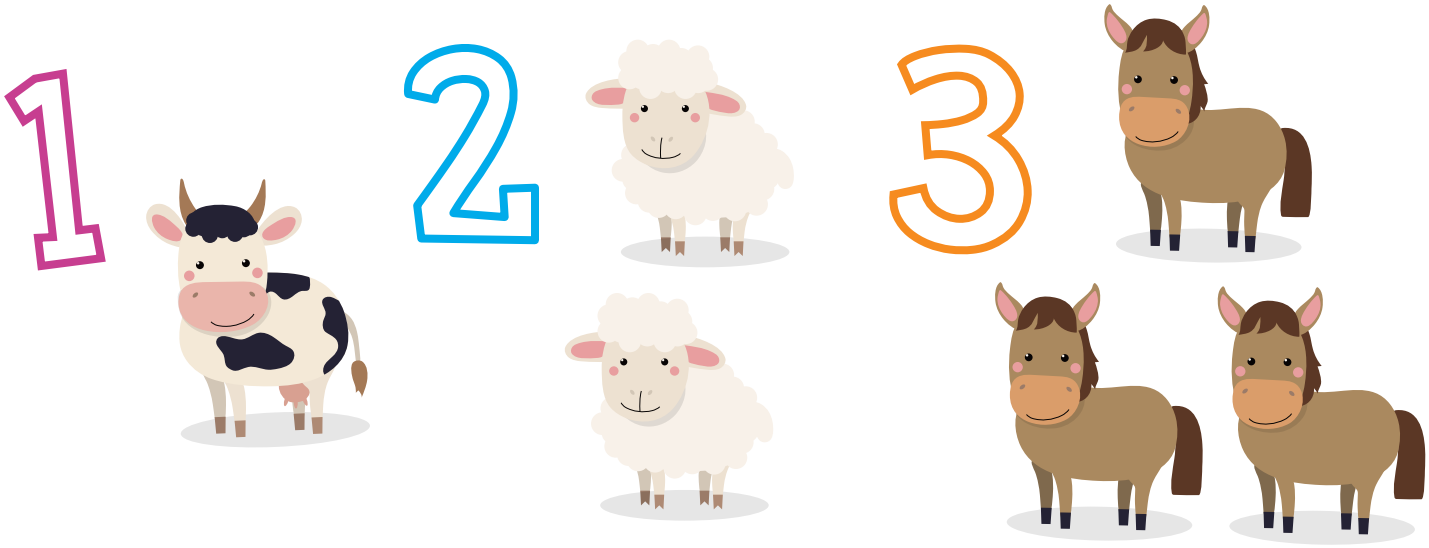

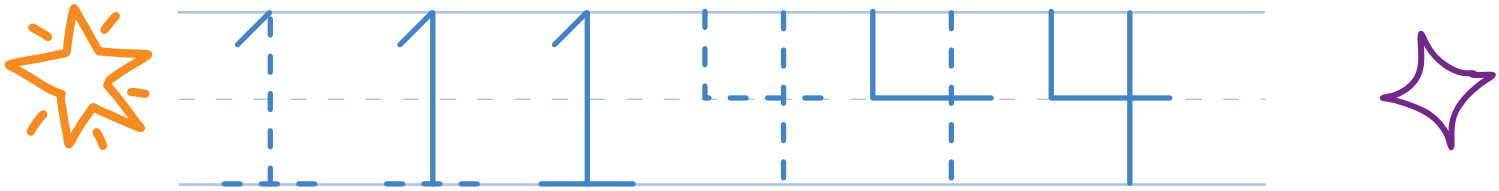

Робочий зошит

Цифри 1, 2, 3

1 1 1 1

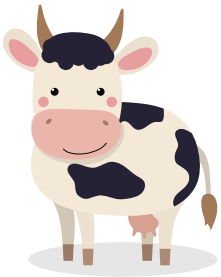

2 2 2

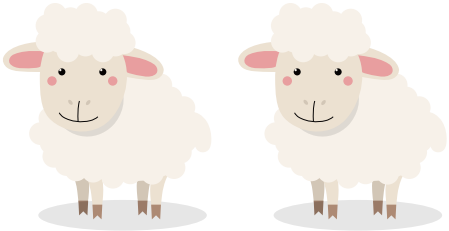

3 3 3 3

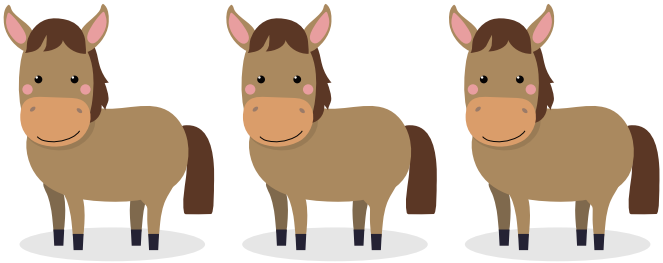

Цифри 4, 5, 6

4 4 4 4

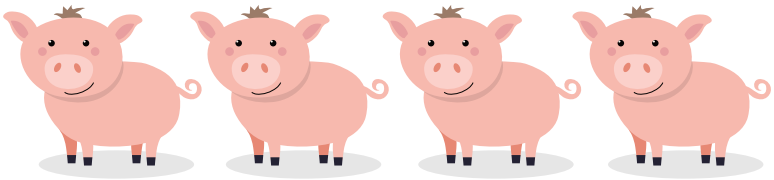

5 5 5 5

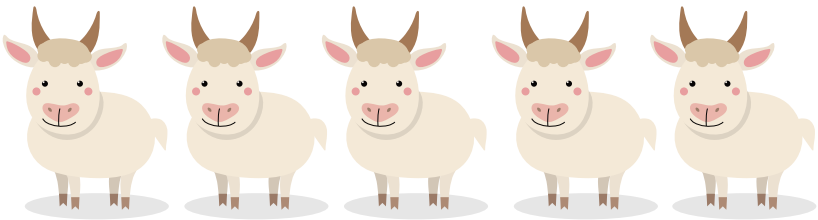

6 6 6

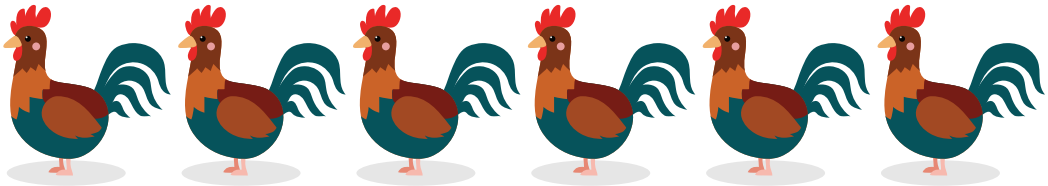

Цифри 7, 8, 9

7 7 7

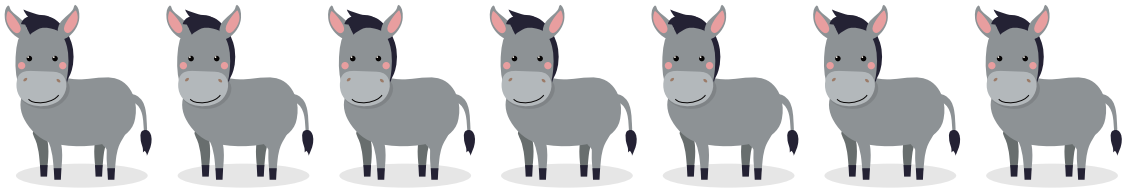

8 8 8

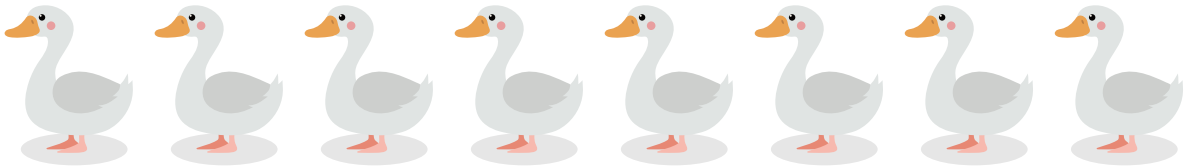

9 9 9

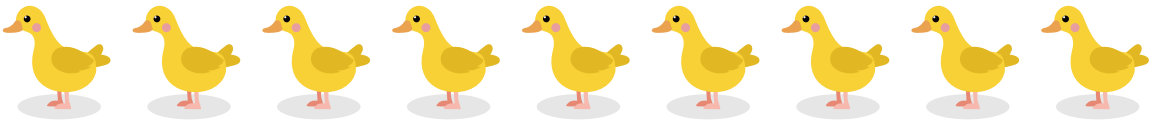

Цифри 10, 11, 12

10 10 10

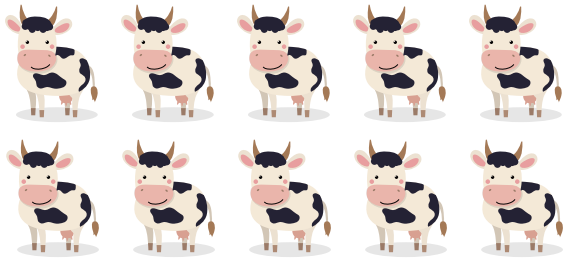

11 11 11

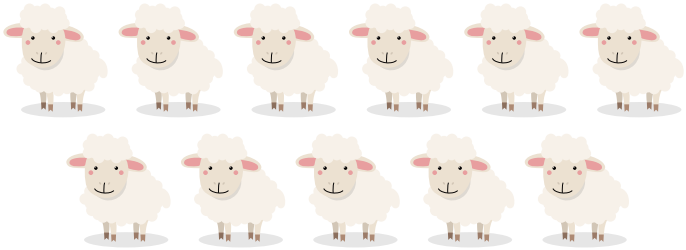

12 12 12

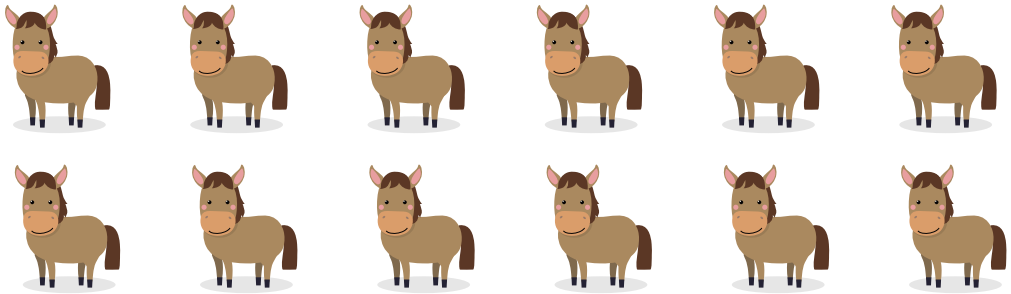

Цифри 13, 14, 15

13 13 13

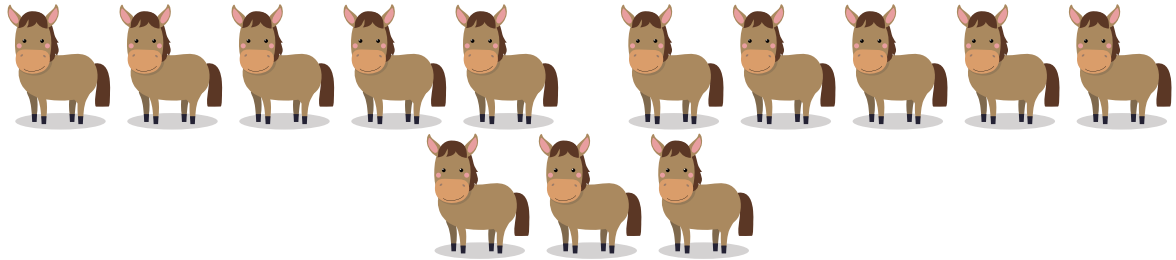

14 14 14

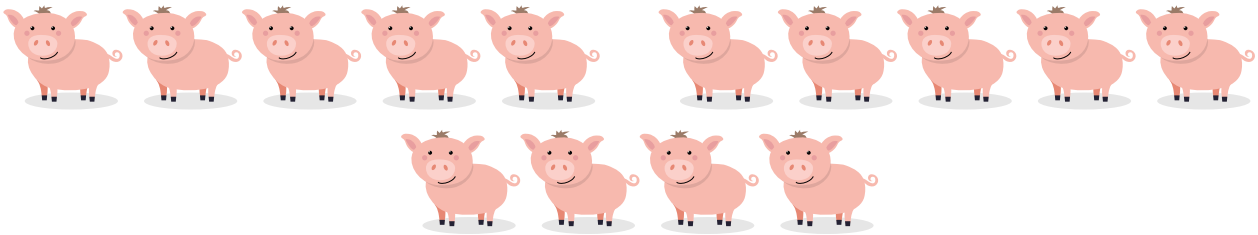

15 15 15

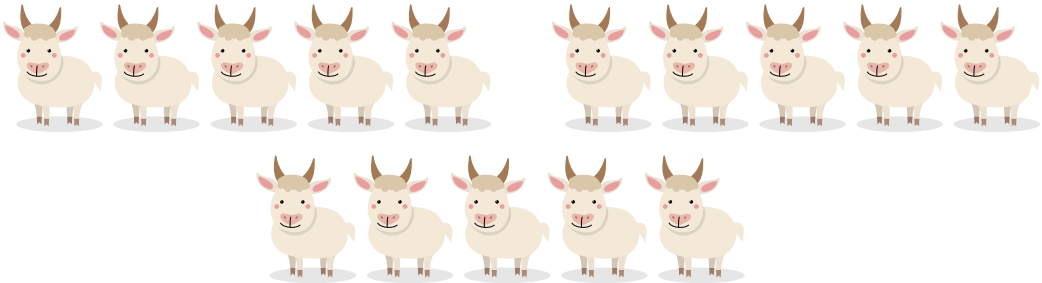

Цифри 16, 17, 18

16 16 16

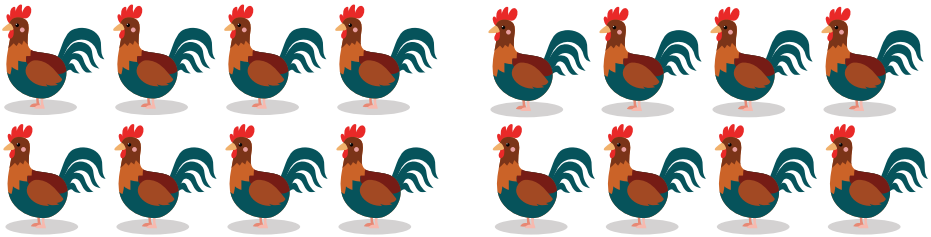

17 17 17

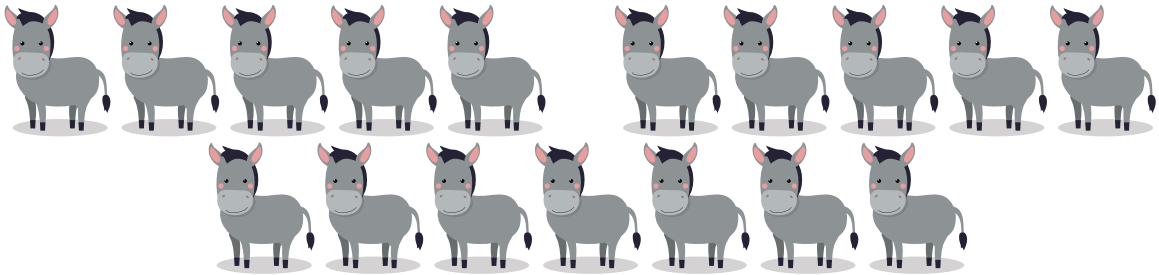

18 18 18

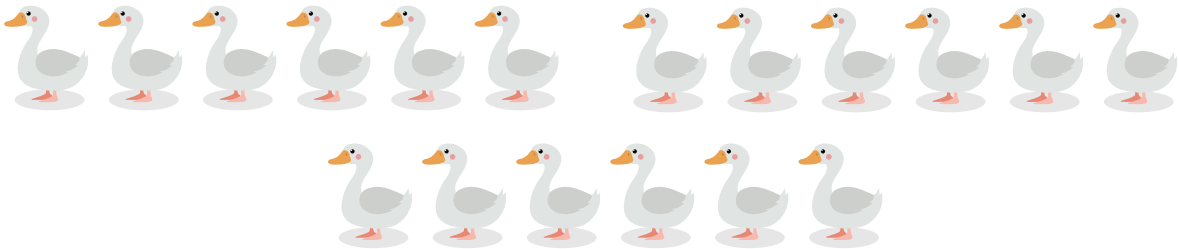

Цифри 19-20

19 19 19

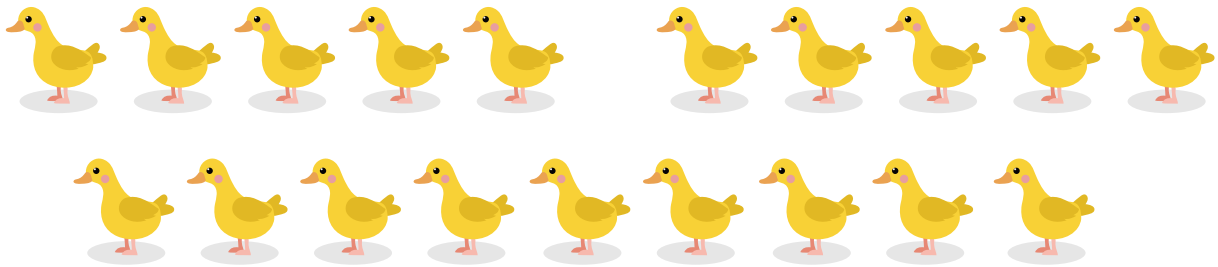

20 20 20

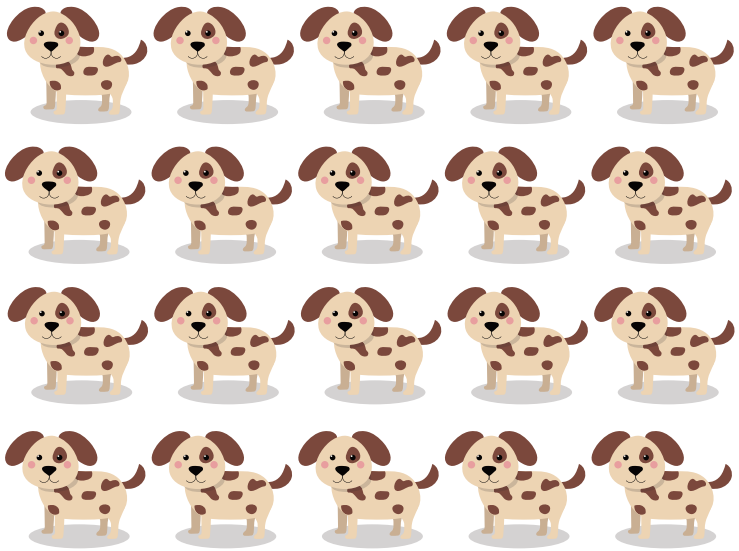

Тварини на фермі

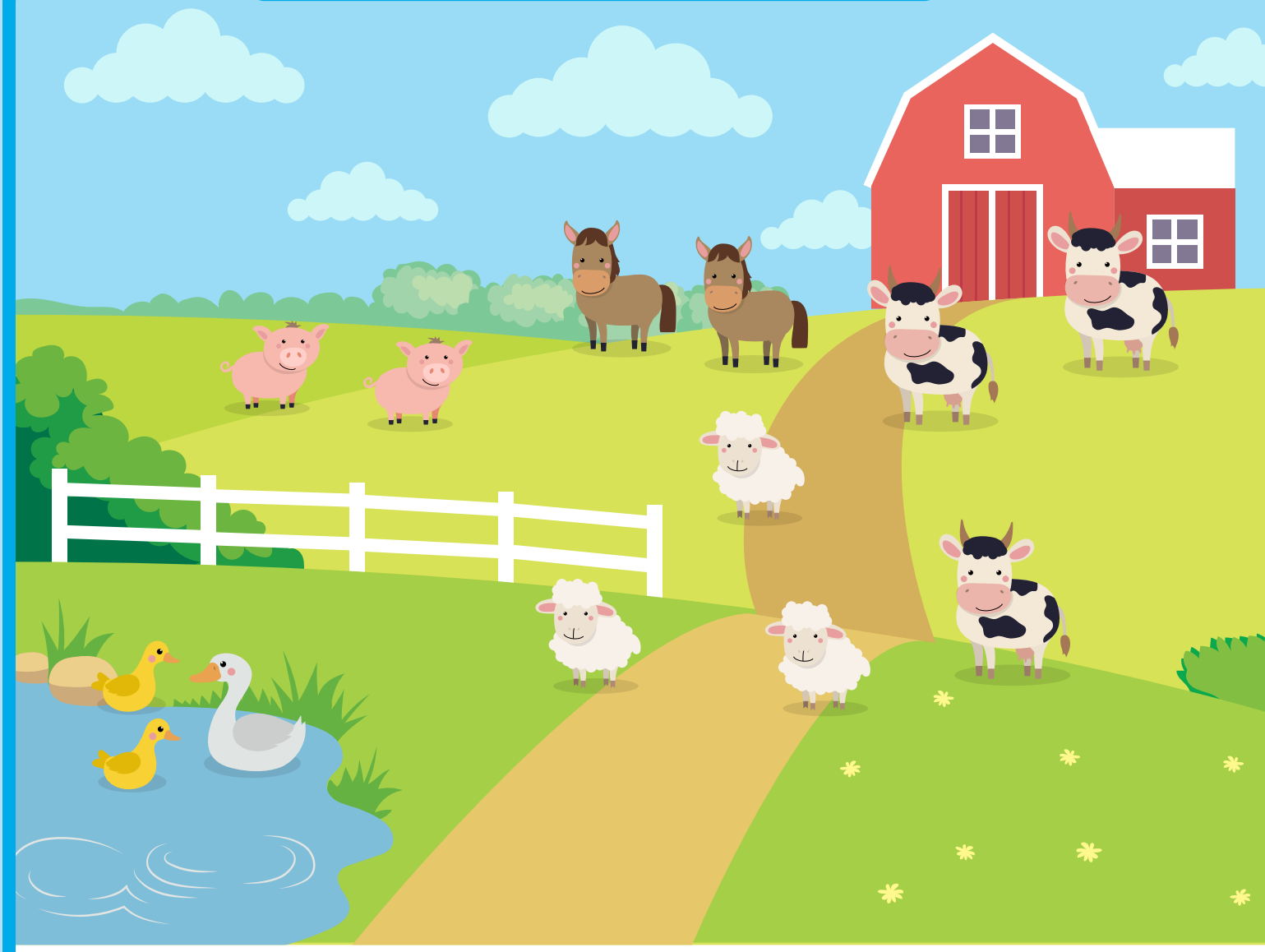

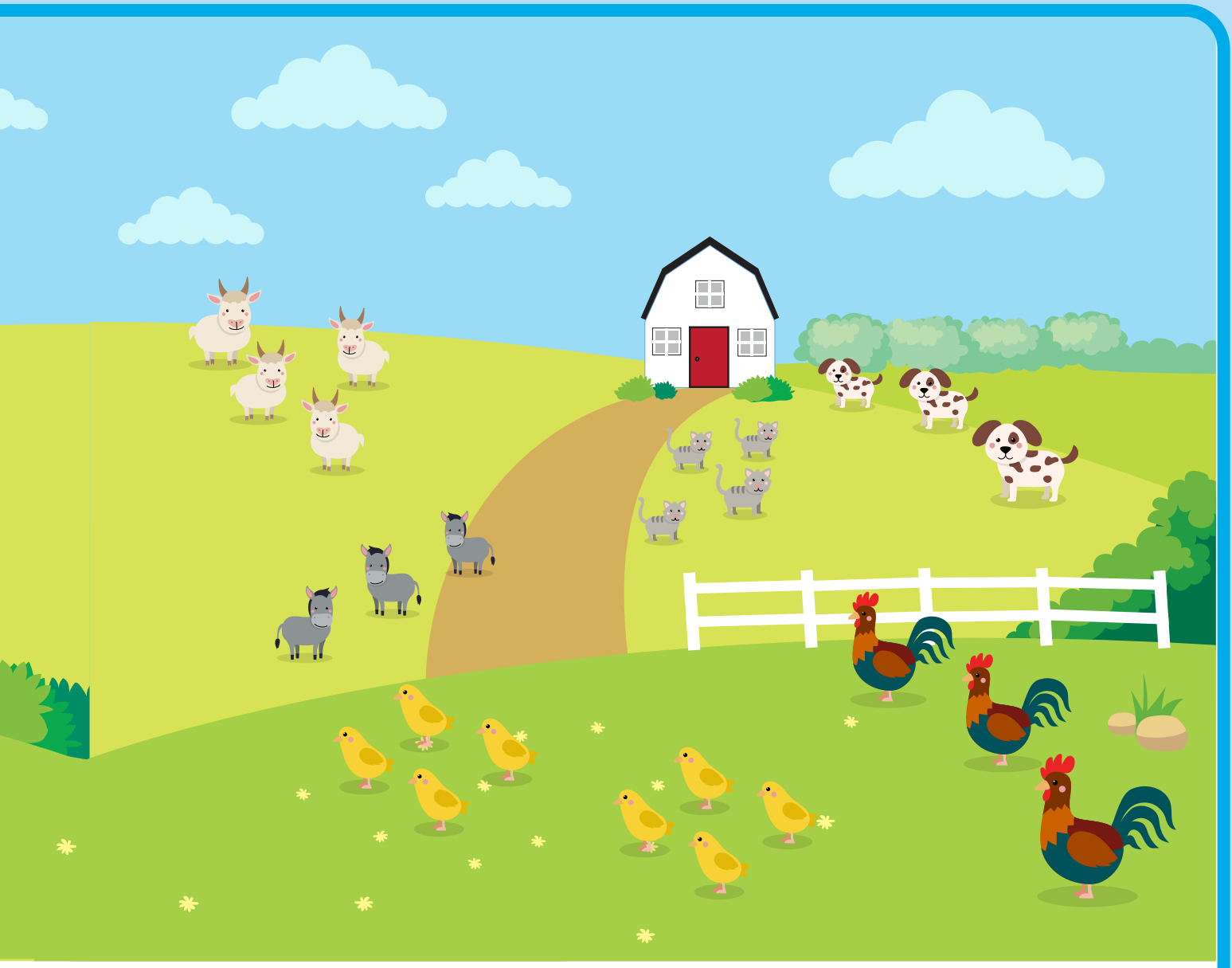

Порахуйте тварин та знайдіть відповідь.

_____корови

_____свині

_____качки

_____вівці

_____коні

_____лебеді

_____коти

_____собаки

_____кози

_____півні

_____віслюки

_____курчата

Подивіться на всіх тварин

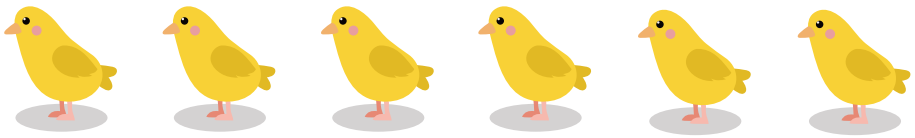

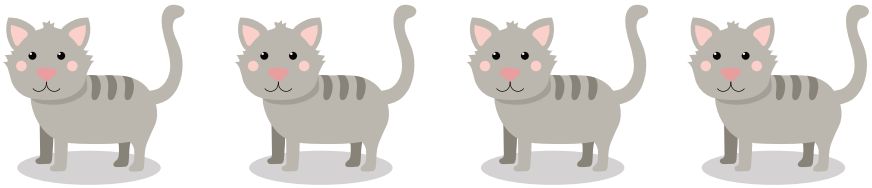

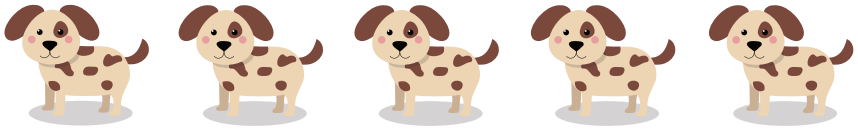

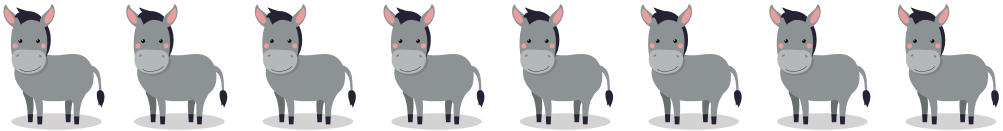

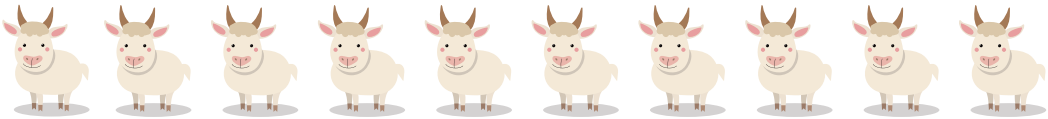

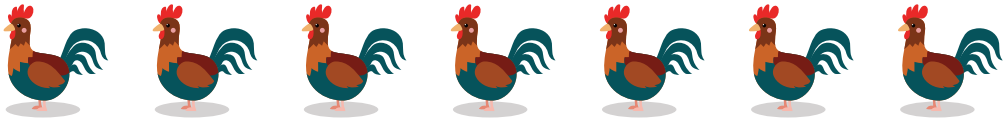

Порахуйте тварин та запишіть їх кількість у відповідній комірці

На фермі

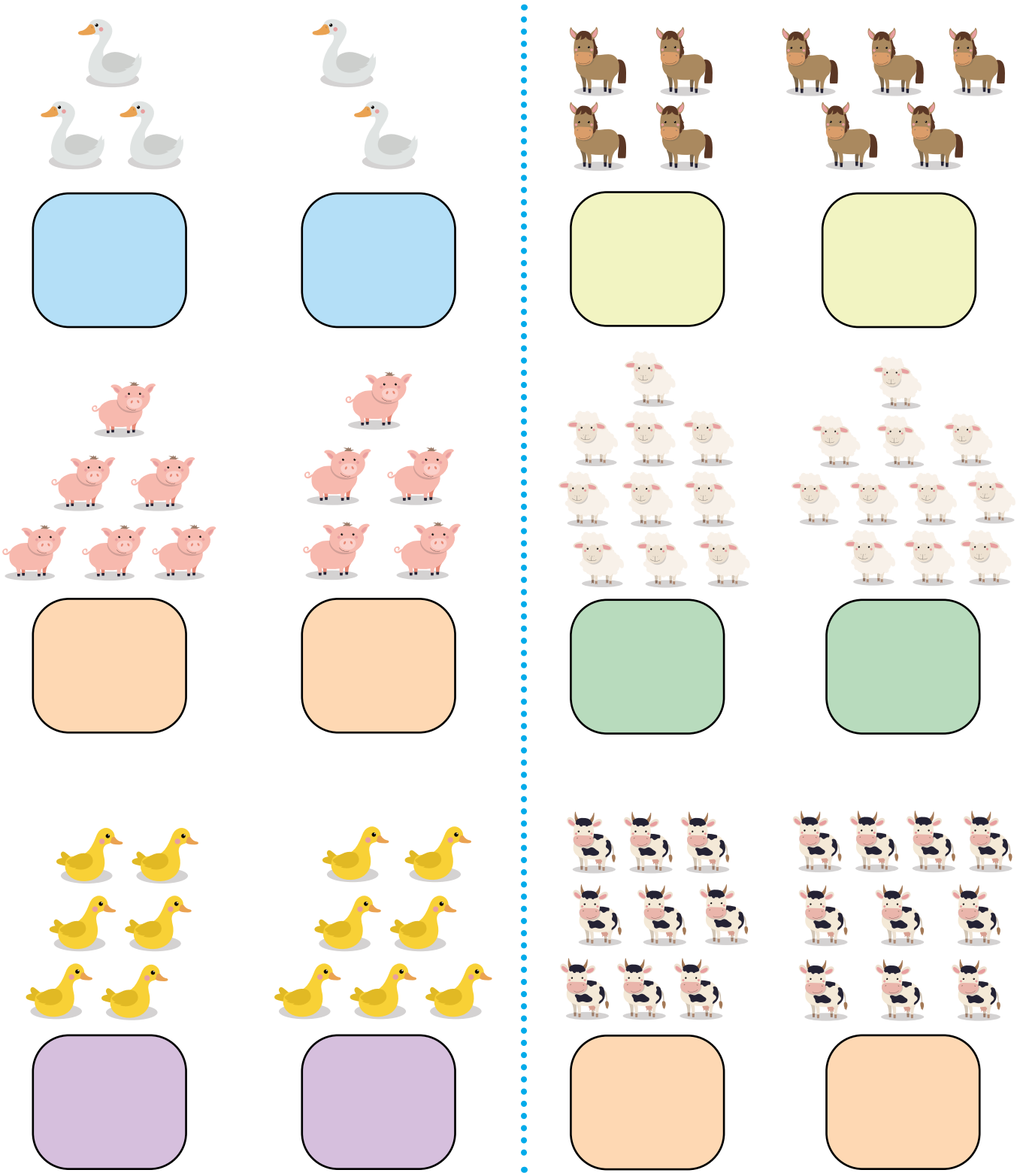

Порахуйте та запишіть кількість тварин у кожній групі.
Обведіть групу з найбільшою кількістю тварин.

Фермерський підрахунок

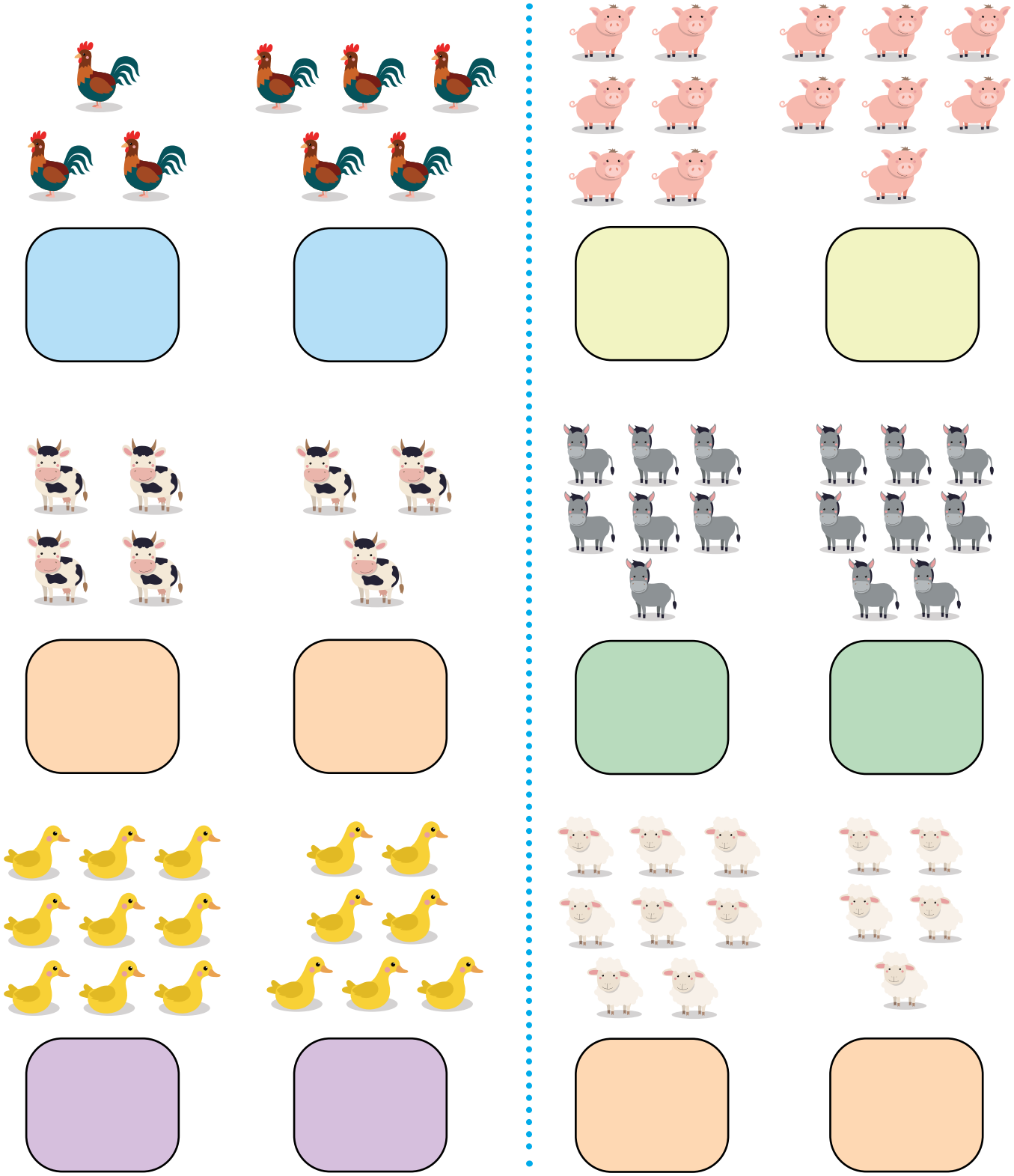

Порахуйте та запишіть кількість тварин у кожній групі.
Обведіть групу з найменшою кількістю тварин.